Evaluation 01-1er Trimestre	NOM :_ _ _ _ _ _ _ _ _ _ _ _ _ _ _ _ _ _ Prénom : _ _ _ _ _ _ _ _ _ _ _ _ _ _ _ _ _ _	/20	Grp.-Classe de 6°-___

Appréciation :

Partie INDIVIDUELLE

/5Pts

1– Cocher les bonnes réponses de définitions des quatre touches suivantes sur le clavier ?

***1.11-**

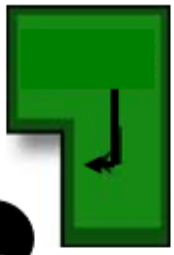

Cochez le nom de cette touche :*

- ☐ Echappement
- ☐ Suppression
- ☐ Entrée

1 * * *

1.12-Cette touche permet de ...:

- ☐ passer des ordres (valider).
- ☐ d'aller à la ligne dans le traitement de texte.
- ☐ d'effacer un caractère.

***1.21-**

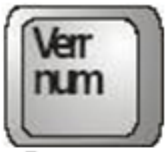

Cochez le nom de cette touche :*

- ☐ Tabulation
- ☐ Verrouillage numérique
- ☐ Suppression

2 * *

1.22-Cette touche permet de ...:

- ☐ Sélectionner une lettre en italique.
- ☐ Sélectionner les chiffres du pavé numérique.
- ☐ Effacer un caractère.

***1.31-**

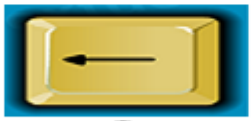

Cochez le nom de cette touche :*

- ☐ Retour Arrière
- ☐ Validation
- ☐ Shift

3 * *

1.32-Cette touche permet de ...:

- ☐ Supprimer le caractère placé à droite du curseur.
- ☐ Annuler l'action précédente.
- ☐ Supprimer le caractère placé à gauche du curseur.

***1.41-**

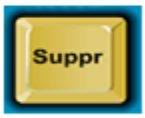

Cochez le nom de cette touche :*

- ☐ Suppression
- ☐ Validation
- ☐ Tabulation

4 * * *

1.42-Cette touche permet de ...:

- ☐ Supprimer le caractère placé à gauche du curseur.
- ☐ Supprimer le caractère placé à droite du curseur.
- ☐ Supprimer à partir d'une sélection de caractères.

2–

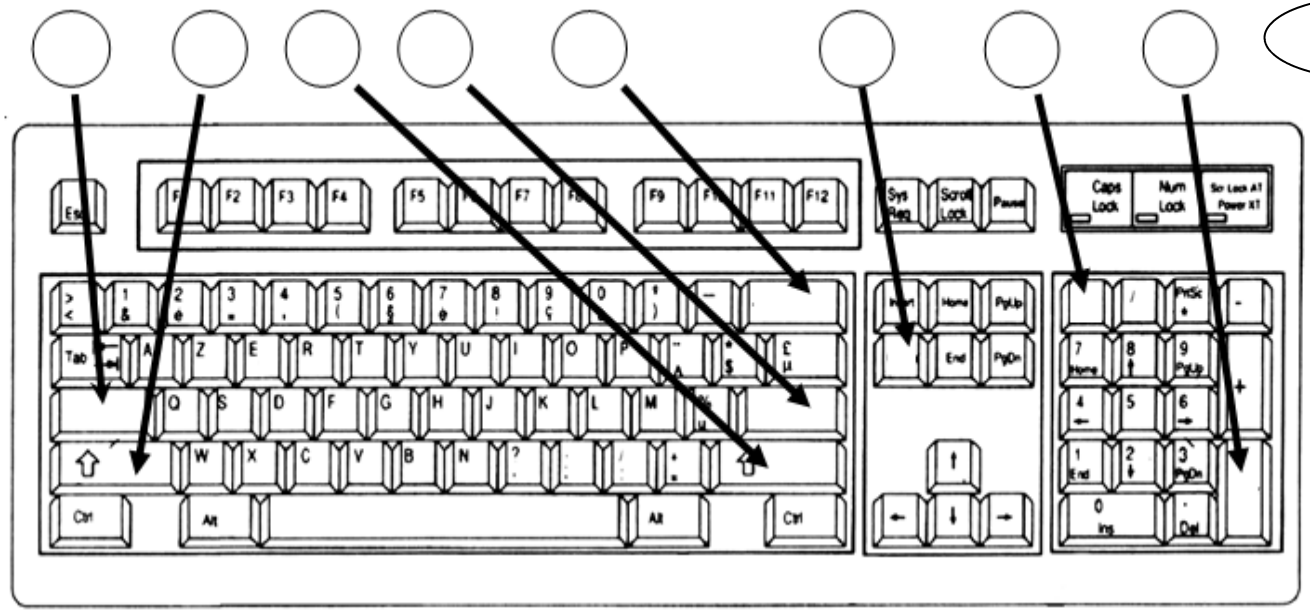

Repérer par leur numéro l'emplacement de chacune des quatre touches sur le clavier ? 1-2-3 et 4

/5Pts

Evaluation 01-1er Trimestre	NOM :_ _ _ _ _ _ _ _ _ _ _ _ _ _ _ _ _ _ _ Prénom : _ _ _ _ _ _ _ _ _ _ _ _ _ _ _ _ _ _ _	(suite doc2/2)	Grp.-Classe de 6°-___

3– Recomposer l'ordre logique de la démarche de projet en complétant les numéros des étapes qui la constituent ?

Recherche de solutions

Identification d'un BESOIN

~~Vérification et mise à disposition~~

~~Définition de CONCEPTION du PRODUIT~~

Organisation autours de la PRODUCTION

Ecriture du Cahier des Charges

CELECAGYR

( ) → ( ) → ( ) → **D** → ( ) → **V** → **?**

(*reprendre la première lettre de chacune des étapes en respectant l'ordre chronologique* !!!)

4– Citer la dernière étape du PROJET composée des lettres fournies et intervenant après l'utilisation de l'Objet Technique par le client ? _ _ _ _ _ _ _ _ _

/4+1Pts

5–

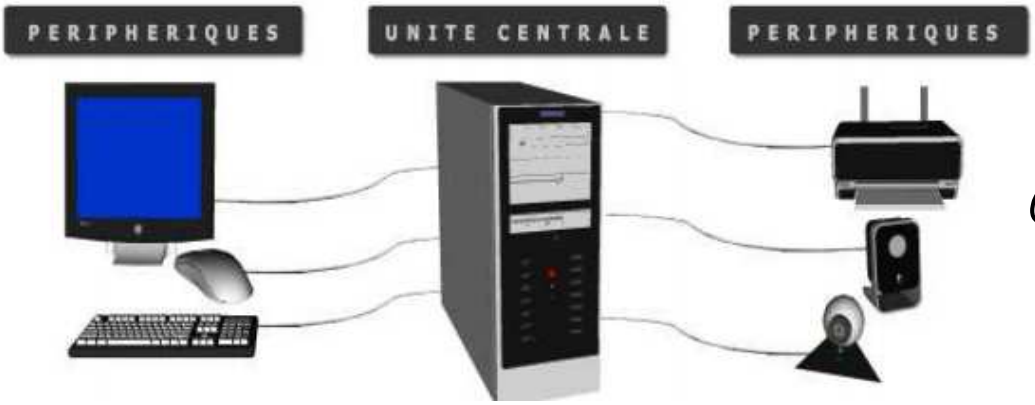

Compléter les liaisons par des flèches simples ou doubles selon si les périphériques sont d'ENTREE, de SORTIE ou d'E/S selon la circulation des informations traitées ?

Question BONUS

/2Pts

Partie COLLECTIVE ***(par grp de deux)***

(Faire constater la réussite pour chaque question au prof. Etape/Etape pour validation)

6– Retrouver sur le site en *ACTIVITE-1* le lien du site permettant le codage de texte en code binaire, effectuer le transfère sur le mot

Techno

T => _ _ _ _ _ _ _ _

o => _ _ _ _ _ _ _ _

et reprendre le codage des lettres obtenues ?

7–

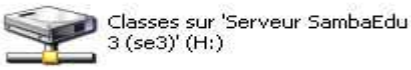

Créer un nouveau dossier nommé « IMAGES » dans votre espace personnel sur :

8– Rejoindre la page d'*ACTIVITE-2* sur la réalisation de la Page de Garde et effectuer l'enregistrement dans le dossier crée les trois illustrations à disposition (clique droit/Enregistrer sous…) ?

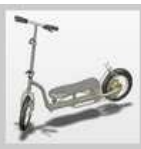

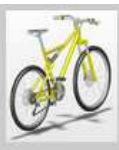

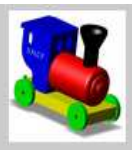

Les illustrations ==>

		Validation par POINTS
Q 6	Accès	
	Codage	
Q 7	Emplacement	
	Création	
Q 8	Enregistrement	
TOTAL /5Pts		